Nombre y apellidos: .....

Curso: ..... Fecha: .....

RAZONAMIENTO LÓGICO

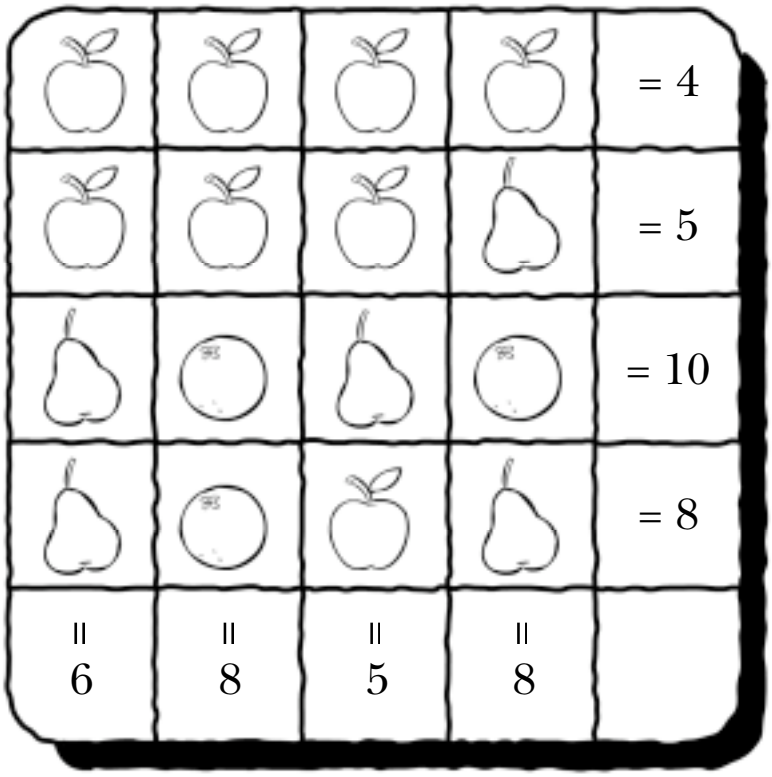

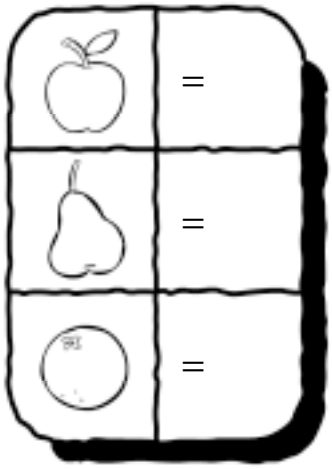

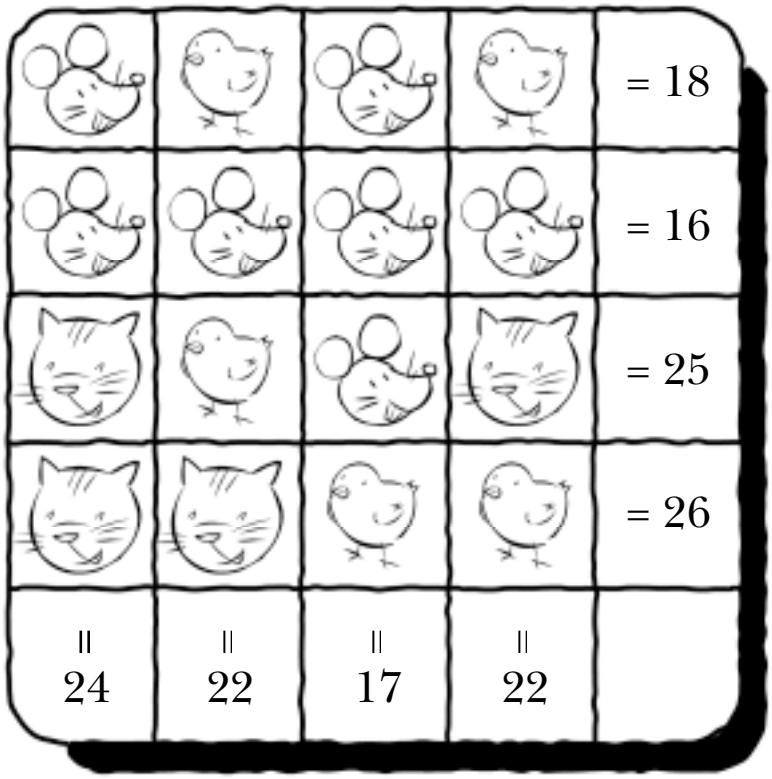

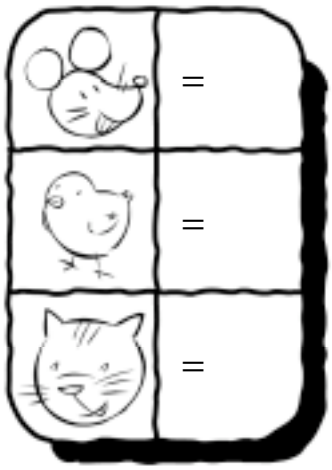

¿Qué valor tiene cada figura?

© GRUPO ANAYA, S.A. Matemáticas, 3.º de Primaria. Material fotocopiable autorizado.